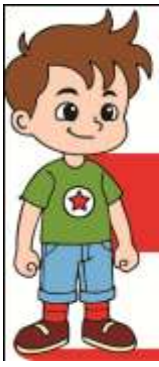

# EDUCADITOS

## MATEMÁTICA

5 AÑITOS

# LA DECENA

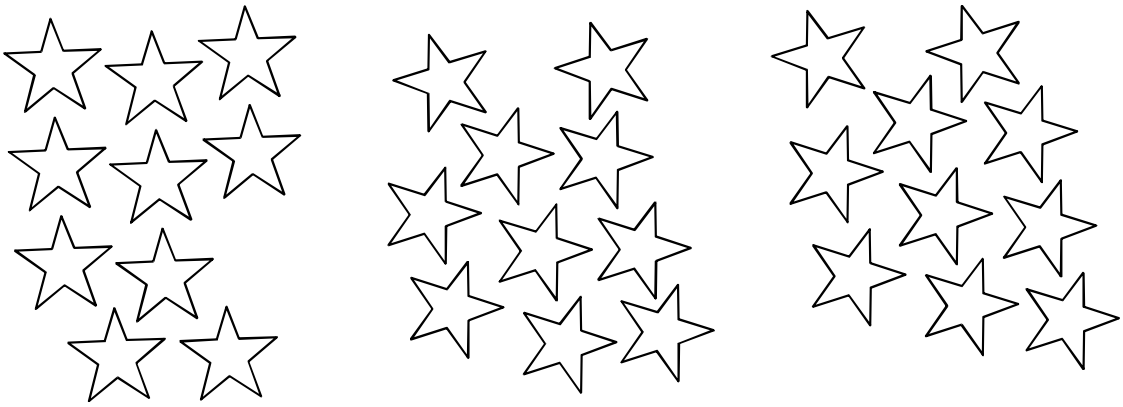

**OBSERVA y AGRUPA de 10 en 10.**

Cada agrupación de 10 unidades es una DECENA.

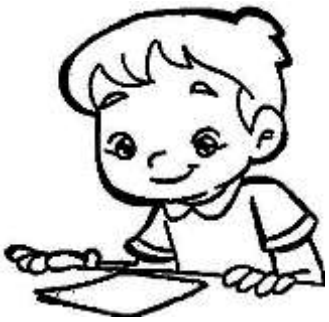

**COMPLETA:**

¿Cuántas decenas agrupaste?

¿Cuántas unidades tienen cada decena?

OBSERVA:

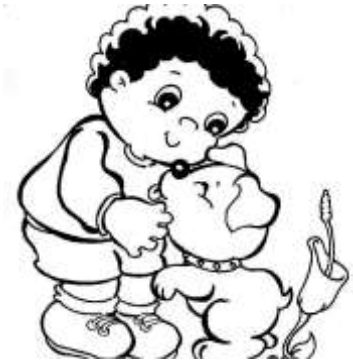

La decena se representa así: y la unidad así:

# LA DECENA

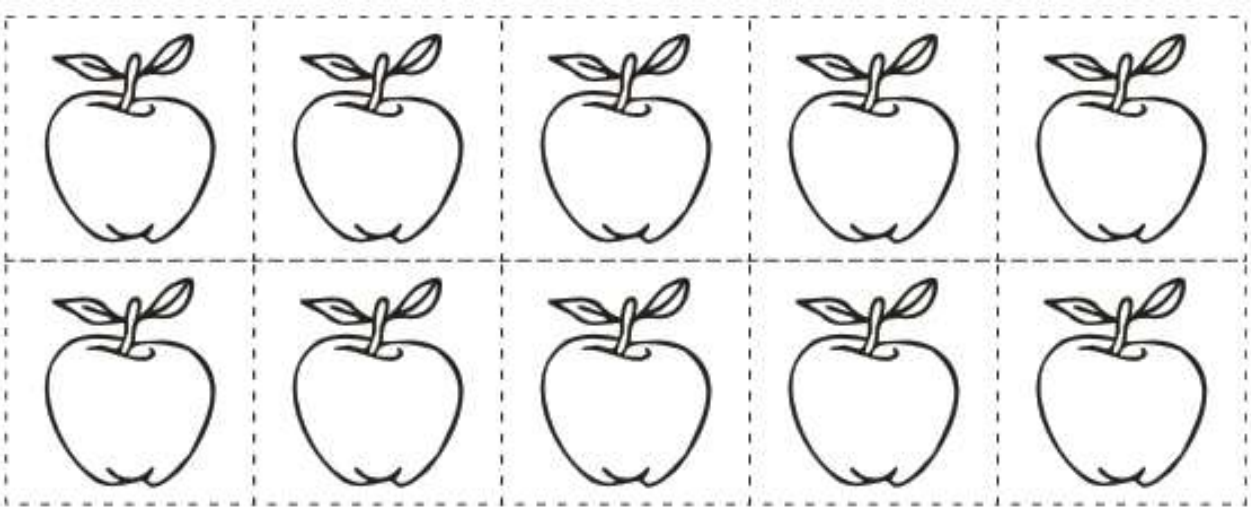

- Recorta y pega una decena de manzanas.

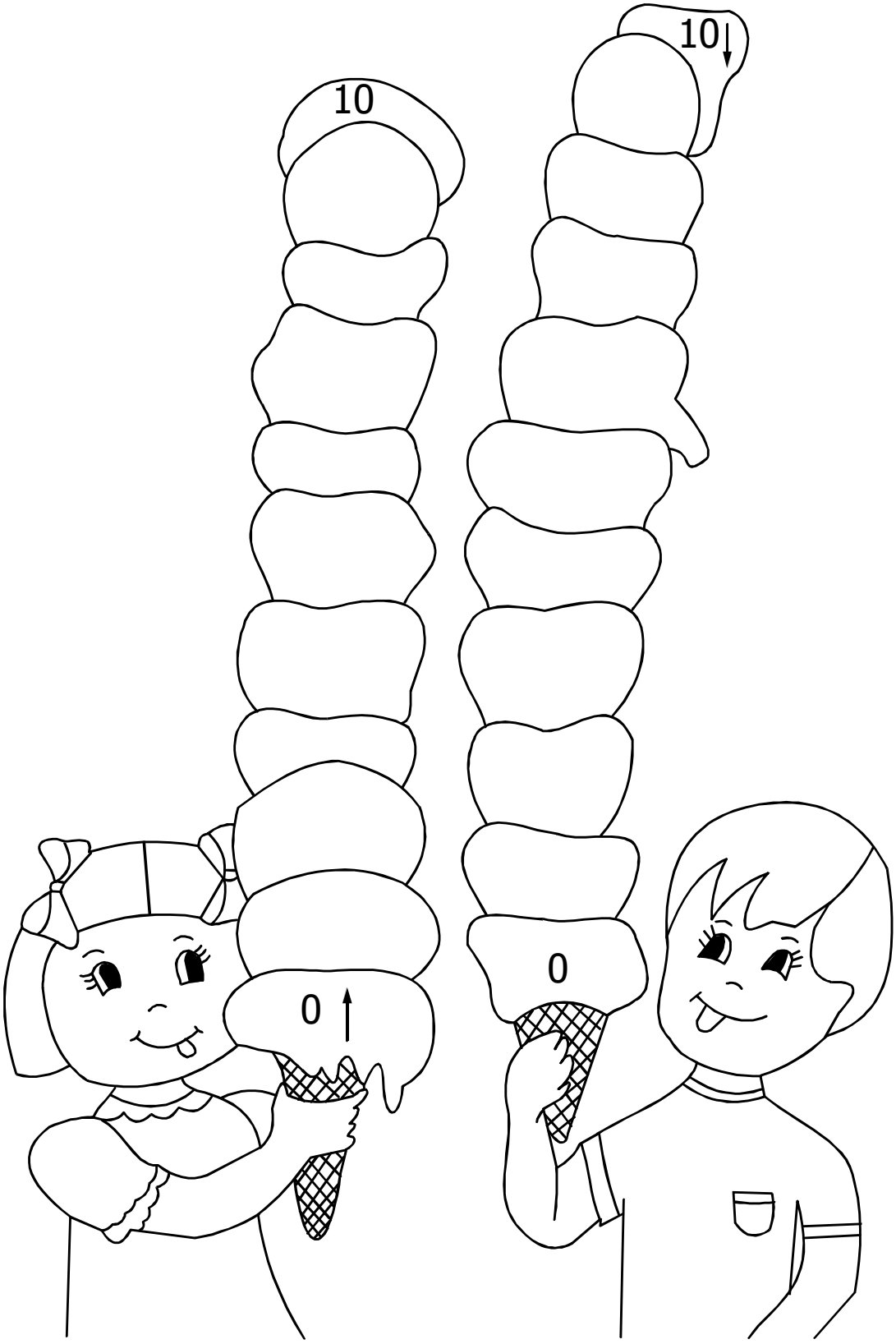

☺ ESCRIBE en orden ascendente y descendente.